Hálózati Technológiák és Alkalmazások

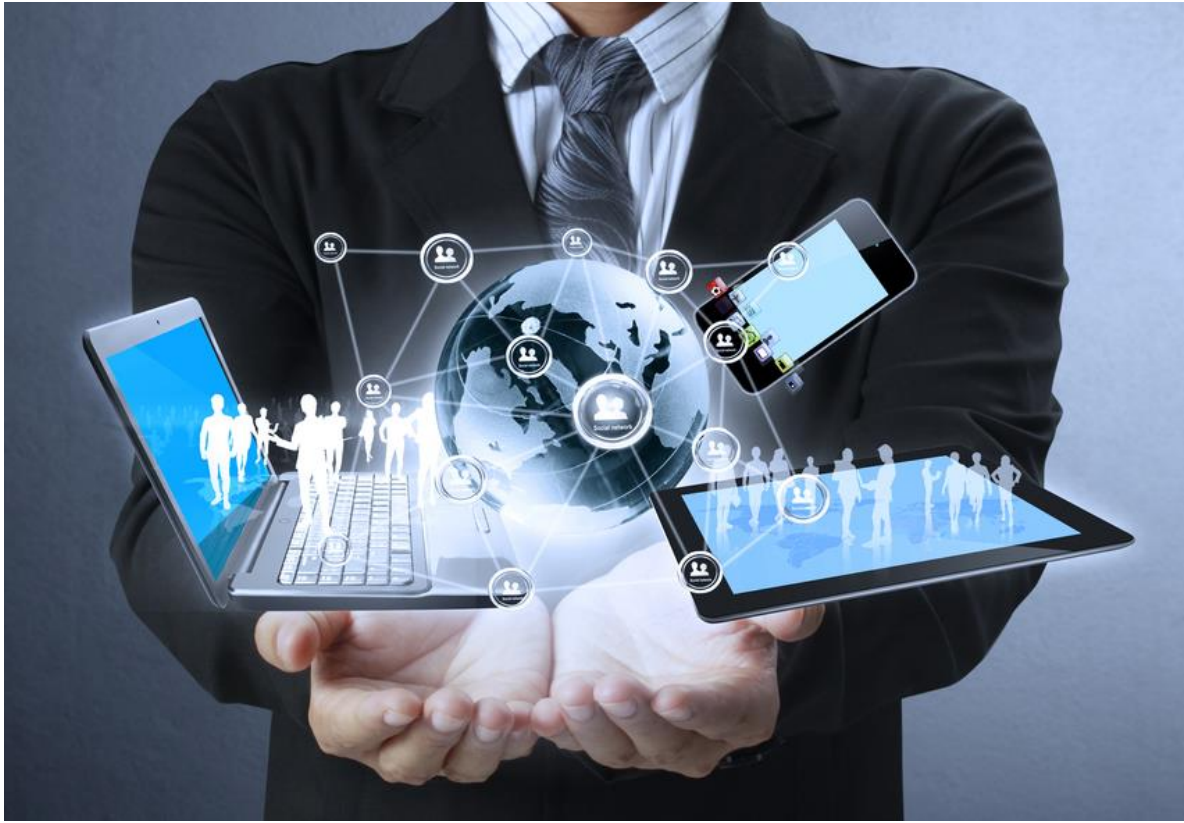

Vida Rolland, Moldován István
BME TMIT

2022. november 22.

Útvonalválasztó tábla vs FDB

- Mikor van routing és mikor switching?

Példa hálózat

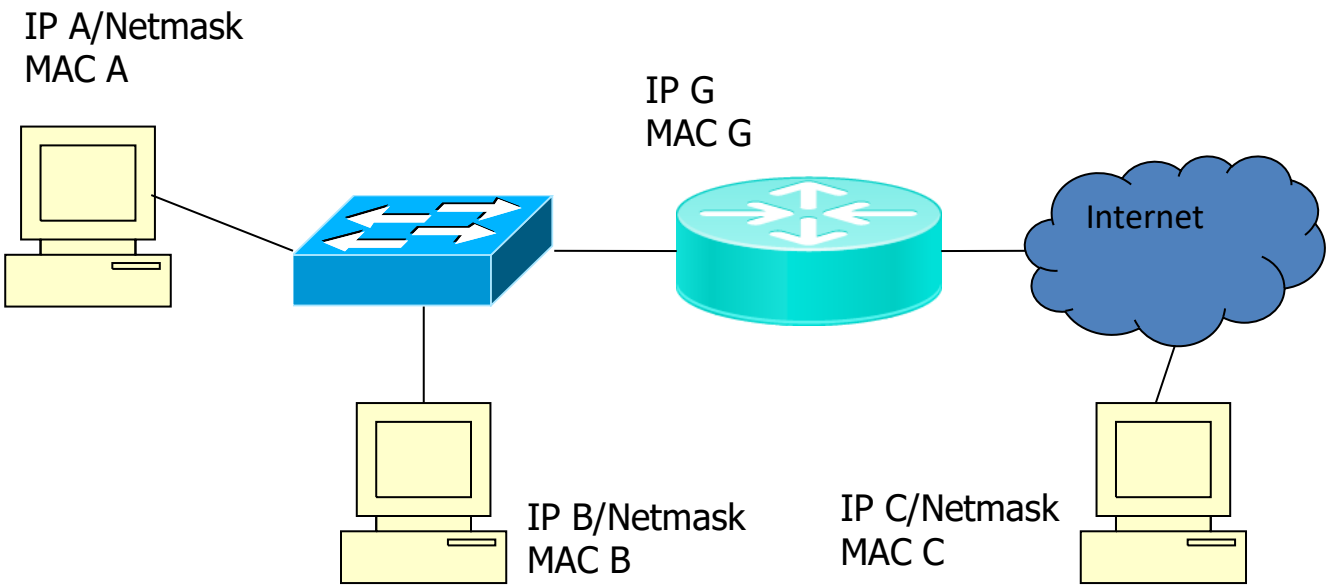

Routing táblák kitöltése

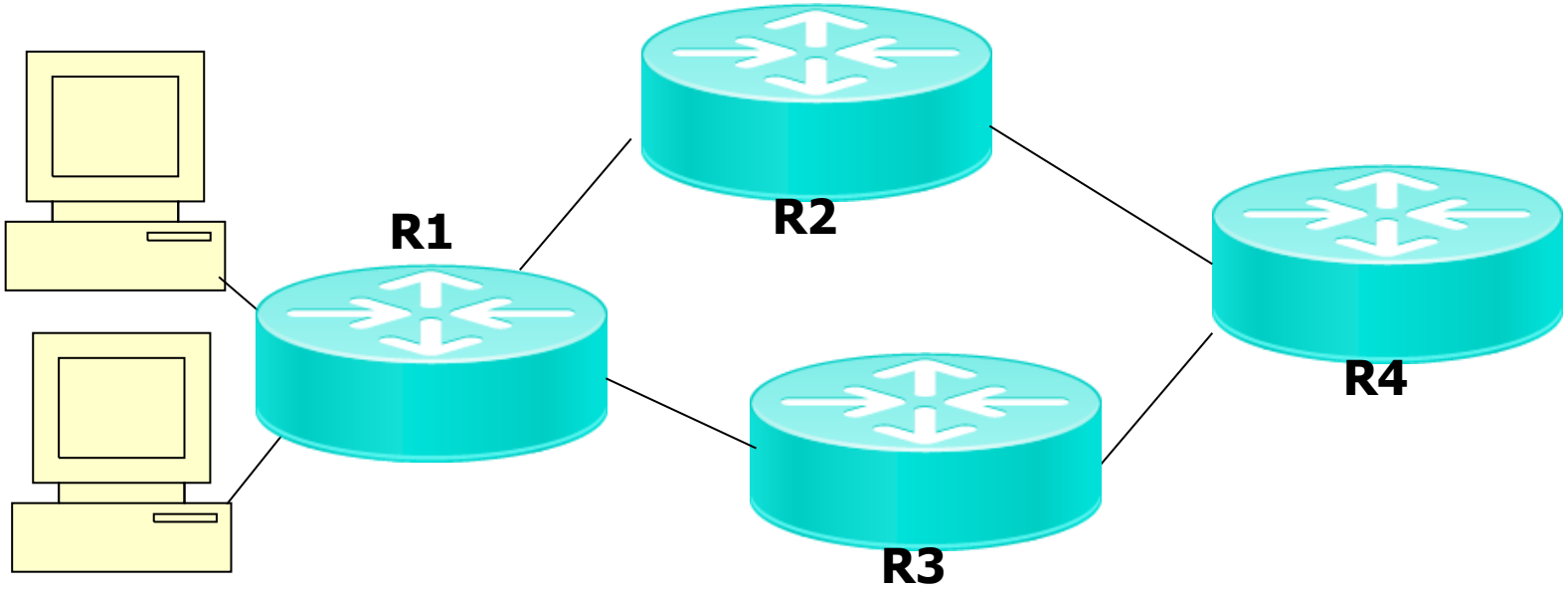

3.

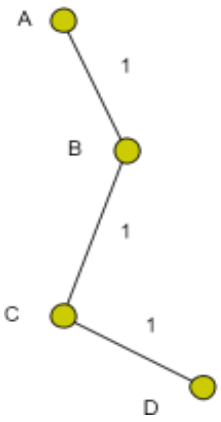

feladat

- Végtelenig számolás
  - A routerek a célcím költségek hirdetésekor végtelenig inkrementálhatnak

B	C	D
1	2	3

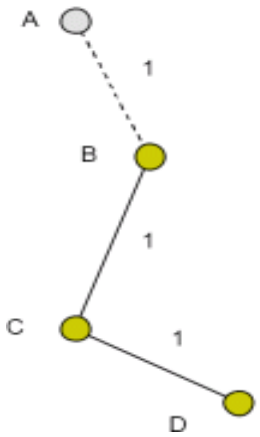

Távolság A felé

B	C	D
3	2	3

B	C	D
3	4	3

B	C	D
5	4	5

„Count-to-Infinity”

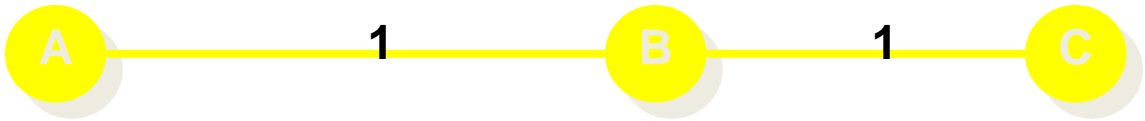

A's Routing Table

to	via (next hop)	cost
C	B	2

B's Routing Table

to	via (next hop)	cost
C	C	1

now link B-C goes down

C	B	2

C	2

C	oo

C	-	oo

C	A	3

C	oo

C	3

C	B	4

C	-	oo

C	4

C	oo

OSPF feladat

- Egy X cégnek legyen a címtartománya 131.108.64/20
- A tartományt a cég 3 egysége között kell felosztani, a következőképpen:
  - Az A egységnek max. 2000 címre van szüksége
  - A B és C egységeknek max 1000-1000 címre van szüksége

- Javasoljunk egy megfelelő hálózati architektúrát, feltételezve hogy OSPF-et használunk IGP protokollként
- Hogyan osztjuk fel a címtartományt?

OSPF feladat - megoldás

- Címtartomány mérete: 4096 cím -> OK

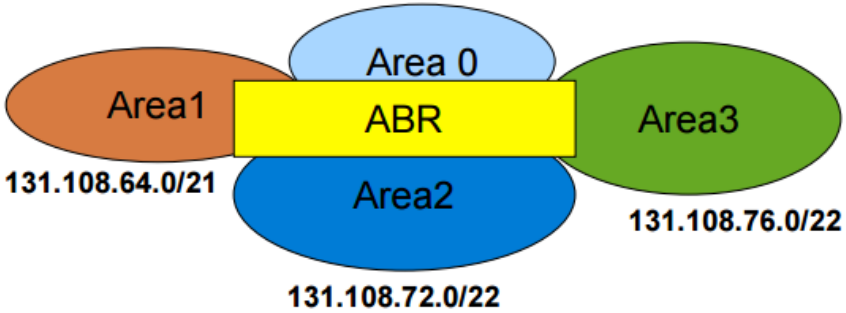

- 3 OSPF tartomány (+ area 0), egységenként egy
- Címkiosztás:
  - A: 2048 cím -> /21 -> 131.108.64.0/21 (131.108.64.0-tól 131.108.71.255-ig), area1
  - B: 1024 cím -> /22 -> 131.108.72.0/22, (131.108.72.0-tól 131.108.75.255-ig), area2
  - C: 1024 cím -> /22 -> 131.108.76.0/22 , (131.108.76.0-tól 131.108.79.255-ig), area3

OSPF 2 feladat

- Egy hálózati adminisztrátor egy B címosztályt kezel
- Úgy dönt, hogy OSPF-et használ, és 3 tartományt definiál (az area 0-át beleértve)
- Egyenlő módon osztja fel a címtartományt
  - Az összes páros cím az 1. tartományba kerül
  - Az összes páratlan cím a 2. tartományba

- Nagyságrendileg hány bejegyzés lesz az ABR router táblájában?
- Hozzávetőleg mennyi memóriára lesz szükség, ha egy bejegyzést 80 byte-on tárolunk?

OSPF 2 - megoldás

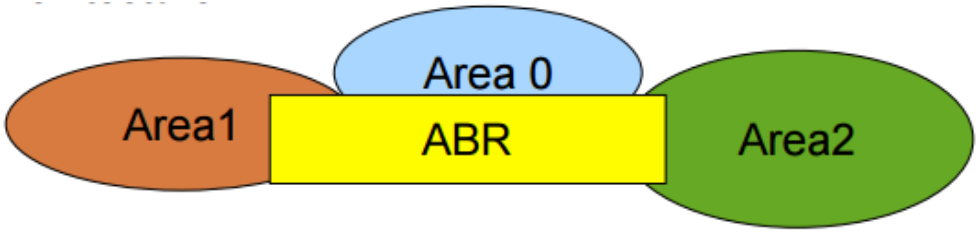

- Architektúra

- Páros IP címek: minden cím ami 0-ra végződik
- Páratlan IP címek: minden cím ami 1-re végződik
- Nem lehet aggregálni

- 2X2^15 = 2^16 bejegyzés -> 2^16X80 ~ 5MB